www.idars.ir/hoseinsamadieh

حرکت‌شناسی

چکیده درس + سوالات امتحان نهایی

حسین صمدیه – علی مهربانی – مجید فارسی

رشته ریاضی

پایه دوازدهم

گردآوری: حسین صمدیه

www.idars.ir/hoseinsamadieh

فیزیک پایه دوازدهم ریاضی

حرکت شناسی

مسافت و جابه‌جایی

طول مسیر حرکت جسم، مسافت پیموده شده یا به اختصار مسافت نامیده می‌شود. (l)

پاره‌خط جهت‌داری که مکان آغازین حرکت را به مکان پایانی حرکت وصل می‌کند بردار جابه‌جایی نامیده می‌شود. $(\vec{d})$

ALL RIGHTS H.SAMADIEH RESERVED

تندی و سرعت

سرعت متوسط $\vec{v}_{av} = \dfrac{\vec{d}}{\Delta t}$, تندی متوسط $s_{av} = \dfrac{l}{\Delta t}$

تندی متوسط یک کمیت نرده‌ای و سرعت متوسط یک کمیت برداری است. یکای آن‌ها در SI ، متر بر ثانیه (m/s) می‌باشد

حرکت بر روی خط راست

برداری که مبدأ محور را به مکان جسم در هر لحظه وصل می‌کند بردار مکان جسم در آن لحظه نامیده می‌شود.

وقتی حرکت در راستای محور X باشد: $\vec{d}_1 = x_1\vec{i}$, $\vec{d}_2 = x_2\vec{i}$ $\rightarrow \vec{d} = \vec{d}_2 - \vec{d}_1 = \Delta x\,\vec{i}$

از آنجا که تنها حرکت اجسام بر خط راست بررسی می‌شود، جابه‌جایی متحرک را به جای بردار $\vec{d}$ به صورت Δx و سرعت متوسط را به جای $\vec{v}_{av}$ به صورت رابطه‌ی زیر در حل مسله‌ها به کار می‌بریم:

$$v_{av} = \frac{\Delta x}{\Delta t}$$

علامت جبری Δx و v_{av} به ترتیب جهت جابه‌جایی و سرعت را نشان می‌دهند.

نمودار مکان–زمان

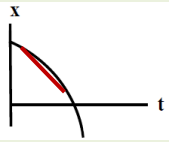

برای توصیف حرکت یک جسم می‌توان از نموداری که مکان جسم را در هر لحظه نشان می‌دهد، استفاده کرد. برای رسم این نمودار، غالباً زمان را روی محور افقی و مکان را روی محور قائم مشخص می‌کنیم.

تعیین سرعت متوسط به کمک نمودار مکان زمان

نسبت جابه جایی به مدت زمان جابه‌جایی را، سرعت متوسط می‌گویند.

$$v_{av} = \frac{\Delta x}{\Delta t}$$

سرعت متوسط بین دو لحظه از زمان برابر شیب پاره خطی است که نقاط نظیر آن دو لحظه در نمودار مکان زمان را به یکدیگر وصل می

تندی لحظه‌ای و سرعت لحظه‌ای

تندی متحرک در هر لحظه از زمان را تندی لحظه‌ای می‌نامند.

اگر هنگام گزارش تندی لحظه‌ای، به جهت حرکت متحرک نیز اشاره شود، در واقع سرعت لحظه‌ای $(\vec{v})$ آن‌را که کمیتی برداری است بیان کرده‌ایم. برای سادگی، بیشتر وقت‌ها سرعت لحظه‌ای و تندی لحظه‌ای را به ترتیب به صورت سرعت و تندی بیان می‌کنند. به دلیل این‌که تنها حرکت بر روی خط راست بررسی می‌گردد به جای $\vec{v}$ از v استفاده می‌کنیم

(هرگاه متحرک در جهت مثبت حرکت کند v مثبت و هرگاه در جهت منفی حرکت کند v منفی است).

تعیین سرعت لحظه‌ای به کمک نمودار مکان–زمان

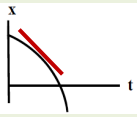

سرعت در هر لحظه‌ی دلخواه t، برابر شیب خط مماس بر نمودار مکان- زمان در آن لحظه است.

هرچه شیب خط مماس بر نمودار مکان زمان در یک لحظه، بیشتر باشد، سرعت در آن لحظه بیشتر است

شتاب متوسط و شتاب لحظه‌ای

هرگاه سرعت جسمی تغییر کند حرکت آن شتاب‌دار است. با توجه به اینکه بردار سرعت در هر نقطه از مسیر، بر مسیر حرکت مماس است. تغییر سرعت جسم در نقاط مختلف مسیر حرکت می‌تواند به دلیل (۱) تغییر در اندازه‌ی بردار سرعت (تندی) جسم باشد، یا (۲) تغییر در جهت بردار سرعت آن باشد، یا همچنین می‌تواند به دلیل تغییر در اندازه و جهت بردار سرعت متحرک باشد.

به نسبت تغییر سرعت به زمان تغییر آن، شتاب متوسط گفته می‌شود:

$$a_{av} = \frac{v_2 - v_1}{t_2 - t_1} = \frac{\Delta v}{\Delta t}$$

تعیین شتاب متوسط و لحظه‌ای به کمک نمودار سرعت–زمان

شتاب متوسط بین دو لحظه برابر شیب خطی است که نمودار سرعت زمان را در آن دو لحظه قطع می‌کند.

و شتاب در هر لحظه‌ی دلخواه t برابر شیب خط مماس بر نمودار سرعت–زمان در آن لحظه است.

شتاب لحظه‌ای را شتاب می‌نامند و آن را با نماد a نشان می‌دهند.

حرکت تندشونده و کندشونده

هرگاه بزرگی سرعت در حال افزایش باشد، حرکت تندشونده و هرگاه بزرگی سرعت در حال کاهش باشد، کندشونده است.

اگر بردار شتاب با بردار سرعت، هم‌جهت باشد $(av > 0)$ تندشونده و در صورتی که درخلاف جهت هم باشند $(av < 0)$ کندشونده است.

مساحت زیر نمودار سرعت–زمان

مساحت زیر نمودار سرعت- زمان برابر با جابه‌جایی (Δx) متحرک می‌باشد.

مساحت بالای محور زمان، مثبت و زیر محور زمان ، منفی است.

حرکت با سرعت ثابت

در این نوع حرکت، اندازه و جهت سرعت متحرک در طول مسیر ثابت است در نتیجه سرعت متوسط متحرک در هر بازه‌ی زمانی دلخواه، برابر سرعت لحظه‌ای آن است.

معادله‌ی مکان–زمان در حرکت با سرعت ثابت $x = vt + x_0$

x_0 را که مکان متحرک در لحظه‌ی $t = 0$ است مکان اولیه‌ی متحرک می نامند.

حرکت با شتاب ثابت

هر گاه شتاب متحرکی در لحظه‌های مختلف یکسان باشد، شتاب متوسط در بازه‌های زمانی مختلف یکسان است. در چنین حرکتی شتاب متوسط در هر بازه‌ی زمانی برابر شتاب لحظه‌ای متحرک است، یعنی $a_{av} = a$.

سرعت متوسط $v_{av} = \dfrac{v_1 + v_2}{2}$ یا $v_{av} = \dfrac{v_i + v_f}{2}$

معادله مکان–زمان $x = \dfrac{1}{2}at^2 + v_0 t + x_0$

(مستقل از سرعت)

سرعت متوسط

$\Delta x = v_{av}\Delta t$, $\Delta x = \dfrac{v_1 + v_2}{2}\Delta t$

رابطه سرعت–جابه‌جایی

(مستقل از شتاب)

حرکت سقوط آزاد

جسم بدون سرعت اولیه و در راستای قائم ازیک ارتفاع رها می‌شود . شتاب در این حرکت برابر g رو به پایین می‌باشد.

$v = -gt$, $y = -\dfrac{1}{2}gt^2 + y_0$, $v^2 = -2g(y - y_0)$

(مستقل از مکان)

۱ در جمله های زیر ، جاهای خالی را با کلمه های مناسب تکمیل کنید:

الف) برداری که مبدأ محور را به مکان جسم در هر لحظه وصل می کند. بردار ..... جسم درآن لحظه نامیده می شود.
(شهریور ۹۸ تجربی و دیماه ۹۷ تجربی)

پ) در حرکت بر روی ..... و بدونِ تغییر جهت ، مسافت با جابه‌جایی برابر است. (شهریور ۹۸ ریاضی)

پ) شیب خط مماس بر نمودار سرعت- زمان در هر لحظهٔ دلخواه t، برابر ..... در آن لحظه است . (شهریور ۹۸ تجربی)

ت) تغییرات سرعت متحرک در بازهٔ زمانی تغییرات را ..... می گویند. (شهریور ۹۸ ریاضی)

ث) حرکت متحرکی رو به شرق و کُندشونده است . جهت بردار شتاب این متحرک رو به ..... است. (شهریور ۹۸ ریاضی)

الف) مکان ب) خط راست پ) شتاب لحظه‌ای ت) شتاب متوسط ث) غرب هر مورد (۰/۲۵)

۲ درستی یا نادرستی جمله‌های زیر را با کلمات ((درست)) یا ((نادرست)) در پاسخ‌برگ مشخص کنید.

الف) سرعت متوسط، یک کمیت برداری است که همواره هم جهت با بردار جابه‌جایی می‌باشد. (دیماه ۹۷ ریاضی)

ب)شیب خط مماس بر نمودار مکان – زمان ، برابر شتاب لحظه‌ای متحرک است. (دیماه ۹۸ ریاضی)

پ) شتاب متوسط، یک کمیت برداری است که همواره هم جهت با بردار تغییر سرعت می‌باشد. (دیماه ۹۸ ریاضی)

ت)شیب خط مماس بر نمودار سرعت – زمان ، برابر شتاب متوسط متحرک است. (دیماه ۹۷ ریاضی)

ث) در حرکت بر روی خط راست، اگر بردار سرعت و بردار شتاب هم‌جهت باشند، حرکت تندشونده است. (دیماه ۹۷ تجربی)

ج) در حرکت تندشونده، جهت بردارهای سرعت و شتاب مخالف یکدیگر است. (دیماه ۹۸ ریاضی)

چ) حرکت متحرکی رو به شمال و کندشونده است، جهت بردار شتاب این متحرک رو به جنوب است. (دیماه ۹۷ ریاضی)

ح) هواپیمایی که بر روی باند پرواز حرکت می‌کند تا به شرایط برخاستن برسد، دارای شتاب تقریباً ثابت است. (دیماه ۹۷ تجربی)

خ) تنها نیروی وارد بر جسم در حرکت سقوط آزاد، نیروی گرانشی است. (دیماه ۹۸ ریاضی)

الف) درست ب) نادرست (جواب سرعت لحظه ای متحرک) پ) درست ت) نادرست (جواب: برابر شتاب لحظه‌ای) ث) درست ج) نادرست چ) درست ح) درست خ) درست هر مورد (۰/۲۵)

۳ در جمله های زیر ، عبارت درست را از داخل پرانتز انتخاب کرده و در پاسخ برگ بنویسید:

الف) درحرکت (با شتاب ثابت - یکنواخت) بر خط راست ، سرعت متوسط و سرعت لحظه ای با هم برابرند. (خرداد ۹۸ ریاضی)

ب) سطح محصور بین نمودار سرعت - زمان و محور زمان برابر تغییر (مکان- سرعت) است. (خرداد ۹۸ ریاضی)

پ) در حرکت کندشونده روی خط راست ، بردارهای سرعت و شتاب (هم جهت - در خلاف جهت هم) هستند. (خرداد ۹۸ ریاضی)

ت) عقربهٔ تندی سنج خودروها ، تندی (متوسط - لحظه ای) را نشان می دهند . (خرداد ۹۸ ریاضی)

الف) یکنواخت ب) مکان پ) در خلاف جهت هم ت) لحظه ای هر مورد (۰/۲۵)

۴ الف) بردار مکان را تعریف کنید. (خ.۹۸.ت) ۰/۵

ب) در چه صورت اندازه‌ی سرعت متوسط متحرک با تندی آن برابر می‌شود . (خ.۹۸.ت) ۰/۵

الف) برداری که مبداء محور را به مکان جسم در هر لحظه وصل میکند. (۰/۵)

ب) متحرک روی خط راست و بدون تغییر جهت حرکت کند. (۰/۵)

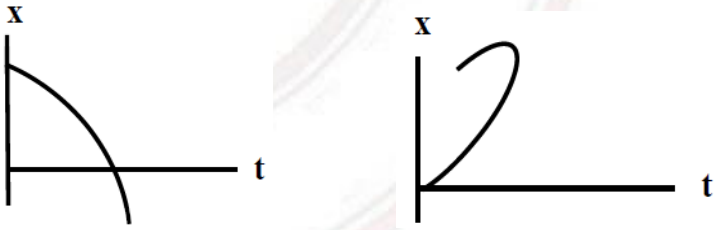

۵ توضیح دهید کدامیک از نمودارهای مکان -زمان (الف) یا (ب) می‌تواند نشان دهندهٔ نمودار مکان – زمان یک متحرک باشد. (شهریور ۹۸ تجربی)

(الف) (ب)

نمودار (ب) ، (۰/۲۵) در برخی نقاط شکل (الف) ، متحرک در یک لحظه در دو مکان است که این ممکن نیست. (۰/۲۵) ص.۲۳

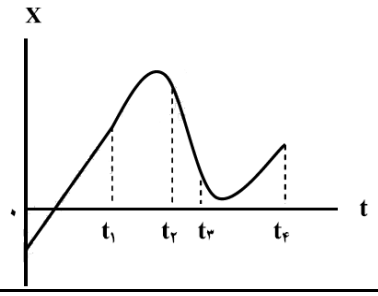

۶ نمودار مکان – زمان متحرکی که روی محور X در حال حرکت است، مطابق شکل زیر است. (دیماه ۹۸ تجربی) ۱

(شیب خط در بازهٔ صفر تا t_1، ثابت است)

الف) جهت حرکت متحرک چند بار تغییر کرده است؟

ب) حرکت متحرک در بازهٔ زمانی t_2 تا t_3 در کدام جهت است؟

پ) نوع حرکت متحرک در بازهٔ صفر تا t_1 را بنویسید.

ت) علامت شتاب متحرک در بازهٔ زمانی t_3 تا t_4 مثبت است یا منفی؟

(الف) دو بار (ب) خلاف جهت محور X (پ) سرعت ثابت (ت) مثبت هر مورد (۰/۲۵) ص۹و۱۷

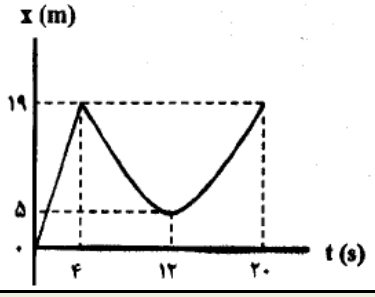

۷ **شکل روبه‌رو نمودار مکان – زمان دوچرخه سواری را نشان می‌دهد که روی مسیری مستقیم در حال حرکت است. (دیماه ۹۷ تجربی)**

الف) بیشترین فاصلهٔ دوچرخه‌سوار از مبدأ چند متر است؟ ۰/۲۵

ب) در کدام بازهٔ زمانی دوچرخه‌سوار در خلاف جهت محور X حرکت می‌کند ؟ ۰/۲۵

پ) مسافت طی شده توسط دوچرخه‌سوار در بازهٔ زمانی $t_0 = 0\,s$ تا $t_3 = 20\,s$ چند متر است؟ ۰/۵

ت) اندازه سرعت متوسط دوچرخه‌سوار در بازهٔ زمانی $t_1 = 4\,s$ تا $t_3 = 20\,s$ را بدست آورید. ۰/۵

الف) ۱۹ متر (۰/۲۵) ب) ۴ ثانیه تا ۱۲ ثانیه (۰/۲۵) پ) ۱۹+۱۴+۱۴ = ۴۷ m (۰/۵)

ت) صفر است (۰/۲۵) چون جابه‌جایی در این بازهٔ زمانی صفر است. (۰/۲۵) ص.۹

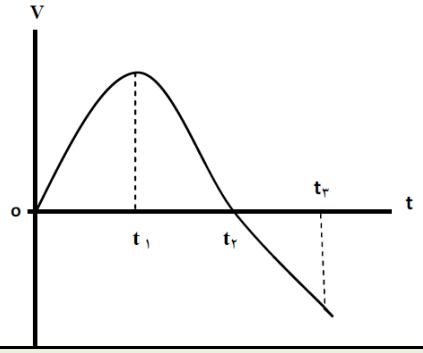

۸ **نمودار سرعت – زمان متحرکی که در حال حرکت در امتداد محور X است در شکل زیر نشان داده شده است. (خرداد ۹۸ تجربی)** ۱

الف) مساحت سطح بین منحنی سرعت و محور زمان در هر بازهٔ زمانی برابر چه کمیتی است؟

ب) در کدام بازهٔ زمانی بردار شتاب در جهت محور X است؟

پ) در بازهٔ زمانی t_2 تا t_3 حرکت تندشونده است یا کندشونده؟

ت) در چه لحظه‌ای جهت حرکت متحرک تغییر کرده است؟

الف) جابجایی ب) صفر تا t_1 پ) تندشونده ت) t_2 هر مورد (۰/۲۵)

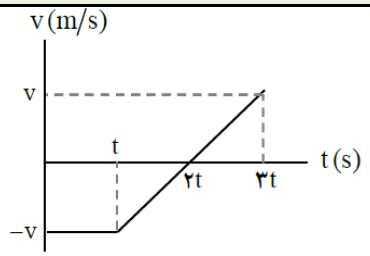

۹ **نمودار سرعت – زمان جسمی که بر روی محور x حرکت می کند ، مطابق شکل است.**

(شهریور ۹۸ ریاضی)

الف) در کدام بازهٔ زمانی حرکت جسم کندشونده و در کدام بازه تندشونده است ؟

ب) شتاب متوسط در کل زمان حرکت مثبت است یا منفی ؟ چرا ؟

پ) سطح محصور در این نمودار کدام کمیت را نشان می دهد ؟

الف) کندشونده : t تا ۲t (۰/۲۵) و تندشونده : ۲t تا ۳t (۰/۲۵)

ب) مثبت (۰/۲۵) چون شیب خطی که ابتدای نمودار را به انتهای آن وصل می کند ، مثبت است (۰/۲۵)

پ) جابه‌جایی (۰/۲۵) ص ۱۲

۱۰ **نمودار شتاب – زمان متحرکی که در امتداد محور X حرکت می‌کند مطابق شکل زیر است. توضیح دهید کدام‌یک از نمودارهای مکان – زمان شکل‌های (الف) یا (ب) می‌تواند متناظر با این نمودار شتاب – زمان باشد. (خرداد ۹۸ تجربی)** ۰/۵

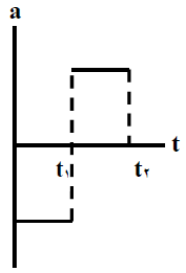

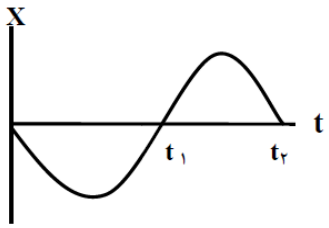

(ب)

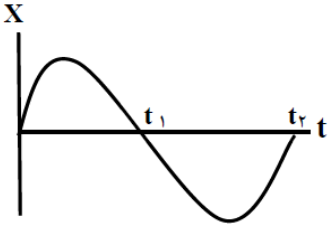

(الف)

در نمودار مکان- زمان ، جهت تقعر باید در بازه صفر تا t_1 رو به پایین و در بازه زمانی t_1 تا t_2 جهت تقعر رو به بالا باشد (۰/۲۵) . نمودار (الف) (۰/۲۵)

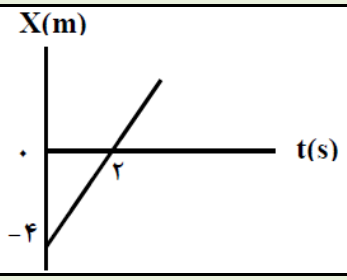

۱۱ **شکل رو به رو نمودار مکان- زمان متحرکی را نشان می دهد که با سرعت ثابت در امتداد محور X حرکت می کند. معادلهٔ مکان – زمان متحرک را بنویسید. (شهریور ۹۸ تجربی)**

$x = vt + x_0 \quad \rightarrow 0 = 2v + (-4) \quad \rightarrow 2v = 4 \rightarrow v = \frac{4}{2} = 2m/s$

(۰/۲۵) (۰/۲۵) (۰/۲۵)

$x = ۲t - ۴$

(۰/۲۵)

ص.۱۳

۱۲

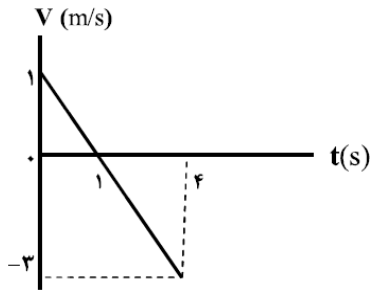

شکل روبه‌رو نمودار سرعت – زمان متحرکی را نشان می‌دهد که روی محور X در حال حرکت است. (دیماه ۹۸ تجربی)

الف) نوع حرکت متحرک در بازهٔ زمانی ۱s تا ۴s تندشونده است یا کندشونده؟ چرا؟ ۰/۵

ب) مسافتی که متحرک در بازهٔ زمانی صفر تا ۴s می‌پیماید چند متر است؟ ۱

الف) تندشونده (۰/۲۵) اندازه سرعت افزایش یافته است. (۰/۲۵) ص.۱۶

ب) ص ۲۰

$l = \frac{۱ \times ۱}{۲} + \left|\frac{۳ \times (-۳)}{۲}\right| \rightarrow l = ۰/۵ + ۴/۵ = ۵\ m$

۰/۵ ۰/۵

۱۳

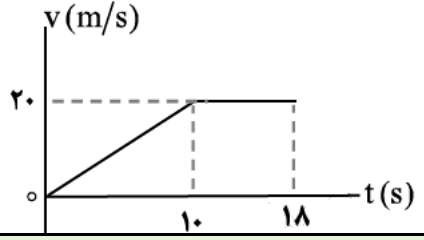

آهویی در مسیری مستقیم در امتداد محور X می‌دود. نمودار سرعت – زمان آهو مطابق شکل است. در این حرکت:

الف) جابه‌جایی کل آهو را حساب کنید. ۰/۲۵

ب) نمودار شتاب – زمان حرکت او را رسم نمایید. ۱

(دیماه ۹۸ ریاضی)

الف)

$\Delta x = \left(\frac{۱۰ \times ۲۰}{۲}\right) + (۸ \times ۲۰) = ۱۰۰ + ۱۶۰ = ۲۶۰\ m$

(۰/۲۵) (۰/۲۵) (۰/۲۵)

ب) در بازه زمانی صفر تا ۱۰ ثانیه شتاب دارد و پس از آن شتاب صفر است.

$a_۱ = \frac{۲۰ - ۰}{۱۰} = ۲\ \frac{m}{s^۲}$ (۰/۲۵)

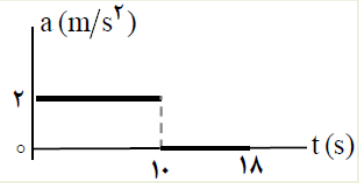

رسم نمودار (۰/۵)

۱۴

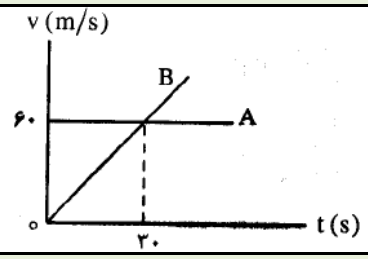

نمودار سرعت – زمان دو متحرک A و B مطابق شکل است. (دیماه ۹۷ ریاضی)

الف) شتاب هر متحرک را بدست آورید. /۷۵

ب) جابه جایی هر دو متحرک را در بازهٔ زمانی ۰ s تا ۳۰s حساب کنید. ۰ ۱

الف)

$A: \quad a = ۰$ (۰/۲۵)

$B: \ a = \frac{\Delta v}{\Delta t} \rightarrow a = \frac{۶۰ - ۰}{۳۰ - ۰} = ۲\ m/s^۲$ (۰/۲۵) (۰/۲۵)

ب)

$A \ : \quad \Delta x = vt = ۶۰ \times ۳۰ = ۱۸۰۰\ \ m$ (۰/۵)

$B \ : \quad \Delta x = \left(\frac{v + v_۰}{۲}\right) t = ۳۰ \times ۳۰ = ۹۰۰\ \ m$ (۰/۵)

۱۵ **سرعت متوسط خودرویی که از حال سکون با شتاب $۱/۵\ m/s^۲$ در امتداد محور X به حرکت در می‌آید در ۴s اول حرکت، چند متر بر ثانیه است؟ (خرداد ۹۸ تجربی)** ۱/۵

$\Delta x = \frac{۱}{۲} at^۲ + v_۰ t \rightarrow \Delta x = \frac{۱}{۲} \times (۱/۵) \times (۴)^۲ + ۰ \rightarrow \Delta x = ۱۲\ m$

(۰/۲۵) (۰/۲۵) (۰/۲۵)

$v_{av} = \frac{\Delta x}{\Delta t} \rightarrow v_{av} = \frac{۱۲}{۴} \rightarrow v_{av} = ۳\ m/s$

ص۱۷ (۰/۲۵) (۰/۲۵) (۰/۲۵)

۱۶	معادلهٔ سرعت – زمان متحرکی در SI، به صورت $v = -۲t + ۱$ است. جابجایی متحرک در بازهٔ زمانی $t_۱ = ۰\ s$ تا $t_۲ = ۳s$ ، چند متر است؟ (دیماه ۹۷ تجربی)	/۷۵ ۰

$$\Delta x = \frac{۱}{۲}at^۲ + v_۰t \rightarrow \Delta x = \frac{۱}{۲}(-۲)t^۲ + t = -t^۲ + t \quad \rightarrow \Delta x = -۹ + ۳ \ = -۶\ m$$

(۰/۲۵) (۰/۲۵) (۰/۲۵) ص.۱۷

۱۷	معادلهٔ مکان – زمان متحرکی در حرکت بر روی خط راست در SI، به صورت $x = t^۲ - ۴t + ۳$ است. (دیماه ۹۸ تجربی) الف) جابجایی این متحرک در بازهٔ زمانی صفر تا ۲ ثانیه ، چند متر است؟ ب) معادلهٔ سرعت – زمان این متحرک را بنویسید.	/۷۵ ۰ /۷۵ ۰

الف) ص۱۷

$$\Delta x = x_۲ - x_۱ = (۴ - ۸ + ۳) - ۳ \quad \rightarrow \Delta x = -۴\ m$$

(۰/۵) (۰/۲۵)

ب)ص۱۷

$$\frac{۱}{۲}a = ۱ \quad \rightarrow a = ۲\frac{m}{s^۲} \qquad , \ v = at + v_۰ \quad \rightarrow v = ۲t - ۴$$

(۰/۲۵) (۰/۲۵) (۰/۲۵)

۱۸	معادلهٔ حرکت جسمی که روی خط راست حرکت می کند ، در SI به صورت $x = ۶t^۲ - ۵t - ۱۰$ است. (خرداد ۹۸ ریاضی) الف) سرعت اولیهٔ جسم را تعیین کنید. ب) سرعت متوسط جسم را بین دو لحظهٔ $t_۱ = ۰\ s$ و $t_۲ = ۲s$ حساب کنید .	۰/۲۵ ۱

الف) $v_۰ = -۵\ m/s$ (۰/۲۵)

ب)

$$x_۱ = -۱۰\ m \quad , \quad x_۲ = (۶ \times ۴) - (۵ \times ۲) - ۱۰ = ۴\ m$$

(۰/۲۵) (۰/۲۵)

$$v = \frac{\Delta x}{\Delta t} \quad \rightarrow v = \frac{۴ - (-۱۰)}{۲} = ۷\ m/s$$

(۰/۲۵) (۰/۲۵)

۱۹	معادلهٔ حرکت متحرکی ، در SI به صورت $x = ۲t^۲ - ۳t - ۸$ است. (شهریور ۹۸ ریاضی) الف) اندازهٔ سرعت متوسط آن در بازهٔ زمانی $t_۱ = ۰\ s$ و $t_۲ = ۲s$ چند متر بر ثانیه است؟ ب)شتاب حرکت آن چند متر بر مربع ثانیه است؟	

الف)

$$\Delta x = ۲t^۲ - ۳t - ۸ \quad \rightarrow x_۱ = -۸ \qquad , x_۲ = ۱۲\ m$$

(۰/۲۵) (۰/۲۵)

$$v_{av} = \frac{\Delta x}{\Delta t} \qquad \rightarrow v_{av} = \frac{-۶ - (-۸)}{۲ - ۰} = ۱\ m/s$$

(۰/۲۵) (۰/۲۵)

ب)

$$\frac{۱}{۲}a = ۲ \qquad \rightarrow a = ۴\ m/s^۲$$

(۰/۲۵) (۰/۲۵)

۲۰	متحرکی در جهت مثبت محور X با شتاب ثابت در حال حرکت است. در مکان $x = +۱۰\ m$ سرعت متحرک $۴\frac{m}{s}$ و در مکان $x = +۳۰\ m$ سرعت متحرک $۸\frac{m}{s}$ است. (شهریور ۹۸ تجربی) الف) حرکت متحرک تندشونده است یا کندشونده؟ چرا؟ ب) شتاب حرکت متحرک چقدر است؟ پ) سرعت متوسط متحرک در این جابه جایی چند متر بر ثانیه است؟	

الف) تندشونده (۰/۲۵) اندازه سرعت متحرک افزایش یافته است (۰/۲۵) . ص.۱۶

ب) ص. ۱۸

$$v^۲ = v_۰^۲ + a\Delta x \ \rightarrow ۶۴ = ۱۶ + ۲ \times ۲۰ \times a \rightarrow ۶۴ - ۱۶ = ۴۰a \rightarrow ۴a = ۴۸ \rightarrow a = ۱/۲ m/s^۲$$

(۰/۲۵) (۰/۲۵) (۰/۲۵)

پ) ص. ۱۵

$$v_{av} = \frac{v_۱ + v_۲}{۲} \quad \rightarrow \quad v = \frac{۸+۴}{۲} \quad \rightarrow v = ۶\ m/s$$

(۰/۲۵) (۰/۲۵) (۰/۲۵)

۲۱ **خودرویی با سرعت ۳۶ km/h در امتداد مسیری مستقیم در حال حرکت است. تندی آن با شتاب ۱/۵ m/s² افزایش می‌یابد. سرعت خودرو پس از ۵۰۰ m جابجایی چقدر است؟ (دیماه ۹۷ تجربی)** **۱**

$$v_۰ = ۳۶\frac{km}{h} = ۱۰\ \frac{m}{s} \quad , \quad v^۲ = v_۰^۲ + ۲\Delta x \ \rightarrow v^۲ = ۱۰۰ + (۲ \times ۱/۵ \ \times ۵۰) \ = \ ۱۰۰ + ۱۵۰۰ = ۱۶۰۰ \rightarrow v = ۴۰\ m/s$$

(۰/۲۵) (۰/۲۵) (۰/۲۵) (۰/۲۵)

ص.۱۸

۲۲ **الف) یک توپ را از چه ارتفاعی رها کنیم تا با تندی ۴۰ m/s به سطح زمین برسد؟ (دیماه ۹۷ ریاضی)** **/۷۵**

$$g = ۱۰ m/s^۲$$

ب) زمان حرکت توپ از ابتدا تا رسیدن به زمین چقدر است؟ **۰/۵**

الف)

$$v^۲ - v_۰^۲ = -۲g\Delta y \quad \rightarrow ۱۶۰۰ = -۲ \times ۱۰\Delta y \quad \rightarrow h = |\Delta y| = ۸۰\ m$$

(۰/۲۵) (۰/۲۵) (۰/۲۵)

ب)

$$\Delta y = -\frac{۱}{۲}gt^۲ \ \rightarrow \ -۸۰ = -۵t^۲ \ \rightarrow t^۲ = ۱۶ \rightarrow t = ۴\ s$$

ص۲۲ (۰/۲۵) (۰/۲۵) (۰/۲۵)

۲۳

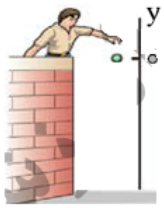

گلوله ای از بالای یک ساختمان رها می شود. (دیماه ۹۸ ریاضی)

$$g = ۱۰\ m/s^۲$$

الف) پس از ۳ ثانیه چقدر جابه جا می شود.

ب) سرعت متوسط گلوله را در این مدت حساب کنید.

الف)

$$\Delta y = -\frac{۱}{۲}\ gt^۲ = -\frac{۱}{۲} \times ۱۰ \times (۳)^۲ = -۴۵\ m \qquad (۰/۵)$$

ب)

$$v_{av} = \frac{\Delta y}{\Delta t} \quad \rightarrow v_{av} = \frac{-۴۵}{۳} = -۱۵\ m/s$$

ص۲۳ (۰/۲۵) (۰/۵)

۲۴

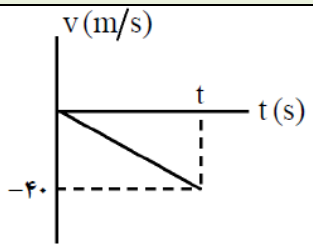

نمودار سرعت - زمان حرکت سقوط آزاد یک جسم مطابق شکل است :

(خرداد ۹۸ ریاضی)

$$(g = ۱۰\frac{m}{s^۲})$$

الف) زمان سقوط جسم (t) را بدست آورید. **۰/۵**

ب) ارتفاع سقوط چقدر بوده است ؟ **۰/۵**

پ) نمودار مکان - زمان آن را رسم کنید . **۰/۵**

الف)

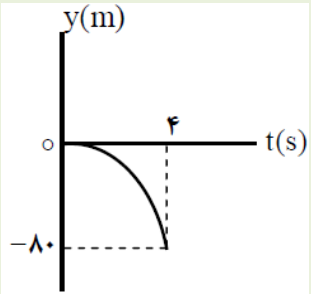

$$v = -gt \ \rightarrow t = \frac{v}{-g} = \frac{-۴۰}{-۱۰} = ۴\ s$$

(۰/۲۵) (۰/۲۵)

ب)

$$v^۲ = -۲g\Delta y \ \rightarrow h = |\Delta y| = \frac{۱۶۰۰}{۲۰} = ۸۰\ m$$

(۰/۲۵) (۰/۲۵)

پ) رسم نمودار (۰/۵) ص۲۴